Series Z1XYW/5

SET~3

प्रश्न-पत्र कोड
Q.P. Code **31/5/3**

रोल नं.
Roll No.

परीक्षार्थी प्रश्न-पत्र कोड को उत्तर-पुस्तिका के मुख-पृष्ठ पर अवश्य लिखें ।
Candidates must write the Q.P. Code on the title page of the answer-book.

*

- कृपया जाँच कर लें कि इस प्रश्न-पत्र में मुद्रित पृष्ठ **27** हैं ।
- प्रश्न-पत्र में दाहिने हाथ की ओर दिए गए प्रश्न-पत्र कोड को परीक्षार्थी उत्तर-पुस्तिका के मुख-पृष्ठ पर लिखें ।
- कृपया जाँच कर लें कि इस प्रश्न-पत्र में **39** प्रश्न हैं ।
- **कृपया प्रश्न का उत्तर लिखना शुरू करने से पहले, उत्तर-पुस्तिका में प्रश्न का क्रमांक अवश्य लिखें ।**
- इस प्रश्न-पत्र को पढ़ने के लिए 15 मिनट का समय दिया गया है । प्रश्न-पत्र का वितरण पूर्वाह्न में 10.15 बजे किया जाएगा । 10.15 बजे से 10.30 बजे तक छात्र केवल प्रश्न-पत्र को पढ़ेंगे और इस अवधि के दौरान वे उत्तर-पुस्तिका पर कोई उत्तर नहीं लिखेंगे ।
- Please check that this question paper contains **27** printed pages.
- Q.P. Code given on the right hand side of the question paper should be written on the title page of the answer-book by the candidate.
- Please check that this question paper contains **39** questions.
- **Please write down the serial number of the question in the answer-book before attempting it.**
- 15 minute time has been allotted to read this question paper. The question paper will be distributed at 10.15 a.m. From 10.15 a.m. to 10.30 a.m., the students will read the question paper only and will not write any answer on the answer-book during this period.

विज्ञान

SCIENCE

निर्धारित समय : 3 घण्टे | **अधिकतम अंक : 80**

Time allowed : 3 hours | **Maximum Marks : 80**

Get More Learning Materials Here : CLICK HERE www.studentbro.in

सामान्य निर्देश :

निम्नलिखित निर्देशों को बहुत सावधानी से पढ़िए और उनका सख़्ती से पालन कीजिए :

(i) *इस प्रश्न-पत्र में कुल **39** प्रश्न हैं । **सभी** प्रश्न अनिवार्य हैं ।*

(ii) *यह प्रश्न-पत्र **पाँच** खण्डों में विभाजित किया गया है – **क, ख, ग, घ** एवं **ङ** ।*

(iii) ***खण्ड क** – प्रश्न संख्या **1** से **20** तक बहुविकल्पीय प्रकार के प्रश्न हैं । प्रत्येक प्रश्न **1** अंक का है ।*

(iv) ***खण्ड ख** – प्रश्न संख्या **21** से **26** तक अति लघु-उत्तरीय प्रकार के प्रश्न हैं । प्रत्येक प्रश्न **2** अंकों का है । इन प्रश्नों के उत्तर 30 से 50 शब्दों में दिए जाने चाहिए ।*

(v) ***खण्ड ग** – प्रश्न संख्या **27** से **33** तक लघु-उत्तरीय प्रकार के प्रश्न हैं । प्रत्येक प्रश्न **3** अंकों का है । इन प्रश्नों के उत्तर 50 से 80 शब्दों में दिए जाने चाहिए ।*

(vi) ***खण्ड घ** – प्रश्न संख्या **34** से **36** तक दीर्घ-उत्तरीय प्रकार के प्रश्न हैं । प्रत्येक प्रश्न **5** अंकों का है । इन प्रश्नों के उत्तर 80 से 120 शब्दों में दिए जाने चाहिए ।*

(vii) ***खण्ड ङ** – प्रश्न संख्या **37** से **39** तक 3 स्रोत-आधारित/केस-आधारित इकाइयों के मूल्यांकन के **चार–चार** अंकों के प्रश्न (उप-प्रश्नों सहित) हैं ।*

(viii) *प्रश्न-पत्र में समग्र विकल्प नहीं दिया गया है । यद्यपि, कुछ खण्डों में आंतरिक विकल्प दिए गए हैं । इस प्रकार के प्रश्नों में केवल एक ही विकल्प का उत्तर दीजिए ।*

खण्ड क

*इस खण्ड में **20** बहुविकल्पीय प्रश्न (प्र. सं. 1 – 20) हैं । **सभी** प्रश्न **अनिवार्य** हैं ।* *20×1=20*

1. बिना बुझे चूने और पानी के बीच अभिक्रिया का संतुलित रासायनिक समीकरण कौन-सा है ?

(a) $2\,CaO + H_2O \longrightarrow 2\,CaOH + H_2$ + ऊष्मा

(b) $CaO + H_2O \longrightarrow Ca(OH)_2 + H_2$ + ऊष्मा

(c) $CaO + H_2O \longrightarrow Ca(OH)_2$ + ऊष्मा

(d) $2\,CaO + 3\,H_2O \longrightarrow 2\,Ca(OH)_3 + O_2$ + ऊष्मा

Get More Learning Materials Here : CLICK HERE www.studentbro.in

General Instructions :

Read the following instructions very carefully and strictly follow them :

(i) *This question paper comprises **39** questions. **All** questions are compulsory.*

(ii) *This question paper is divided into **five** sections – **A**, **B**, **C**, **D** and **E**.*

(iii) ***Section A** – Questions No. **1** to **20** are multiple choice questions. Each question carries **1** mark.*

(iv) ***Section B** – Questions No. **21** to **26** are very short answer type questions. Each question carries **2** marks. Answer to these questions should be in the range of 30 to 50 words.*

(v) ***Section C** – Questions No. **27** to **33** are short answer type questions. Each question carries **3** marks. Answer to these questions should in the range of 50 to 80 words.*

(vi) ***Section D** – Questions No. **34** to **36** are long answer type questions. Each question carries **5** marks. Answer to these questions should be in the range of 80 to 120 words.*

(vii) ***Section E** – Questions No. **37** to **39** are of 3 source-based/case-based units of assessment carrying **4** marks each with sub-parts.*

(viii) *There is no overall choice. However, an internal choice has been provided in some sections. Only one of the alternatives has to be attempted in such questions.*

SECTION A

*This section has **20** multiple choice questions (Q.No. 1 – 20). **All** questions are **compulsory**.* *20×1=20*

1. The balanced chemical equation showing reaction between quicklime and water is :

(a) $2\ CaO + H_2O \longrightarrow 2\ CaOH + H_2 + Heat$

(b) $CaO + H_2O \longrightarrow Ca(OH)_2 + H_2 + Heat$

(c) $CaO + H_2O \longrightarrow Ca(OH)_2 + Heat$

(d) $2\ CaO + 3\ H_2O \longrightarrow 2\ Ca(OH)_3 + O_2 + Heat$

Get More Learning Materials Here : CLICK HERE www.studentbro.in

2. निम्नलिखित में से गंधीय सूचकों का युग्म (जोड़ा) चुनिए :

(a) लौंग का तेल और वैनिला सुगंध

(b) प्याज़ और हल्दी

(c) लौंग का तेल और लिटमस विलयन

(d) वैनिला और मेथिल ऑरेन्ज

3. ताज़े दूध का pH 6 होता है । इसके जमने में देरी करने के लिए इसमें कौन-सा रासायनिक पदार्थ मिलाया जाता है ?

(a) सोडियम कार्बोनेट

(b) बेकिंग पाउडर

(c) सोडियम हाइड्रॉक्साइड (कॉस्टिक सोडा)

(d) बेकिंग सोडा (सोडियम हाइड्रोजन कार्बोनेट)

4. निम्नलिखित रासायनिक अभिक्रिया का अध्ययन कीजिए :

$$2\,Na\,(s) + 2\,H_2O\,(l) \longrightarrow 2\,NaOH\,(aq) + H_2\,(g)\uparrow$$

इस अभिक्रिया में अपचायक है :

(a) Na

(b) H_2O

(c) NaOH

(d) H_2

5. निम्नलिखित में से किसके बीच अभिक्रिया होने पर हाइड्रोनियम आयन बनते हैं ?

(a) सोडियम हाइड्रॉक्साइड और पानी

(b) कैल्सियम क्लोराइड और पानी

(c) हाइड्रोजन क्लोराइड गैस और पानी

(d) एथेनॉल और पानी

Get More Learning Materials Here : CLICK HERE www.studentbro.in

2. Select a pair of olfactory indicators from the following :

(a) Clove oil and vanilla essence

(b) Onion and turmeric

(c) Clove oil and litmus solution

(d) Vanilla and methyl orange

3. Fresh milk has a pH of 6. To delay its curdling, a chemical substance is added to it, which is :

(a) Sodium carbonate

(b) Baking powder

(c) Sodium hydroxide (Caustic soda)

(d) Baking soda (Sodium hydrogen carbonate)

4. Study the following chemical reaction :

$$2\,Na\,(s) + 2\,H_2O\,(l) \longrightarrow 2\,NaOH\,(aq) + H_2\,(g) \uparrow$$

The reducing agent in this reaction is :

(a) Na

(b) H_2O

(c) NaOH

(d) H_2

5. Hydronium ions are formed by the reaction between :

(a) Sodium hydroxide and water

(b) Calcium chloride and water

(c) Hydrogen chloride gas and water

(d) Ethanol and water

Get More Learning Materials Here : CLICK HERE www.studentbro.in

6. ऑक्सीजन अणु में सहसंयोजक आबन्धन का सही निरूपण किस विकल्प में दर्शाया गया है ?

(a) 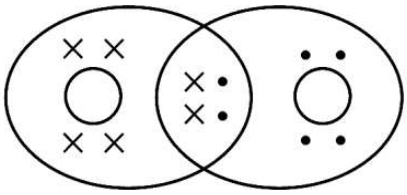

(b) 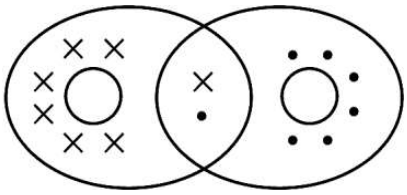

(c) 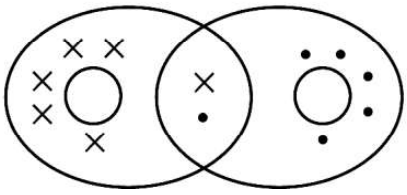

(d) 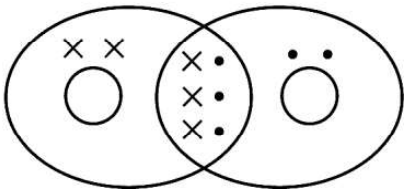

7. किसी उभयधर्मी ऑक्साइड के लिए निम्नलिखित में से कौन-सा कथन सही है ?

(a) यह केवल अम्ल से अभिक्रिया करता है और पानी नहीं बनाता है ।

(b) यह अम्ल और क्षारक दोनों से अभिक्रिया करके लवण और हाइड्रोजन गैस बनाता है ।

(c) यह अम्ल और क्षारक दोनों से अभिक्रिया करके लवण और पानी बनाता है ।

(d) यह केवल क्षारक से अभिक्रिया करता है और पानी नहीं बनाता है ।

8. स्थलीय जीवों की तुलना में जलीय जीवों की श्वास लेने की दर :

(a) तीव्र होती है क्योंकि उन्हें जीवित रहने के लिए अधिक ऑक्सीजन चाहिए ।

(b) तीव्र होती है क्योंकि जल में घुली ऑक्सीजन की मात्रा काफी कम होती है ।

(c) कम होती है क्योंकि जल में घुली ऑक्सीजन की मात्रा काफी कम होती है ।

(d) कम होती है क्योंकि जल की वायुमंडलीय वायु को घोलने की क्षमता कम है ।

9. किसी पादप के वायव भागों (aerial parts) से जल वाष्प के रूप में जल की हानि होने की प्रक्रिया को X कहते हैं और यह Y में सहायता करती है । यहाँ X और Y क्रमश: हैं :

(a) वाष्पोत्सर्जन और प्रकाश-संश्लेषण ।

(b) वाष्पोत्सर्जन और ताप नियमन (नियंत्रण) ।

(c) स्थानान्तरण और प्रकाश-संश्लेषण के विलेय उत्पादों की फ्लोएम में गति ।

(d) स्थानान्तरण और जड़ों द्वारा मृदा से जल और खनिजों का अवशोषण ।

Get More Learning Materials Here : CLICK HERE www.studentbro.in

6. The correct representation of covalent bonding in an oxygen molecule is :

(a) 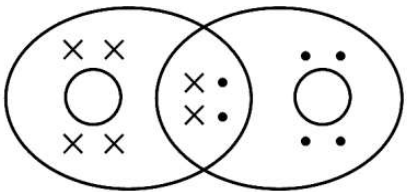

(b) 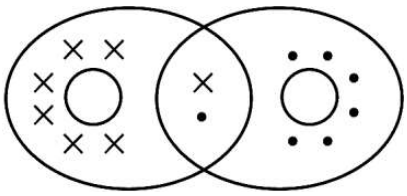

(c) 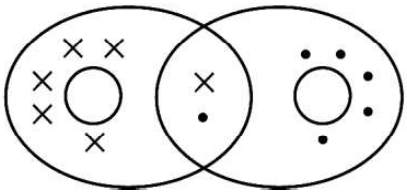

(d) 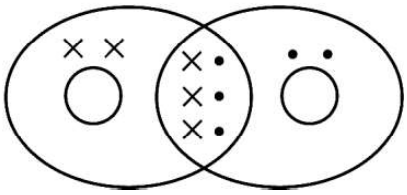

7. Which of the following statements is true for an amphoteric oxide ?

(a) It reacts only with acid and does not form water.

(b) It reacts with acid as well as base to form salt and hydrogen gas.

(c) It reacts with both acid as well as base to form salt and water.

(d) It reacts only with base and does not form water.

8. As compared to terrestrial organisms, the rate of breathing in aquatic organisms is :

(a) faster because they need more oxygen for their survival.

(b) faster because the amount of dissolved oxygen in water is fairly low.

(c) slower because the amount of dissolved oxygen in water is fairly low.

(d) slower because the capacity of water of dissolving atmospheric air is limited.

9. The process in which loss of water in the form of vapours from the aerial parts of plants takes place is *X*, which helps in *Y*. Here *X* and *Y* respectively are :

(a) transpiration and photosynthesis.

(b) transpiration and temperature regulation.

(c) translocation and movement of soluble products of photosynthesis in phloem.

(d) translocation and absorption of water and minerals from soil by roots.

Get More Learning Materials Here : CLICK HERE www.studentbro.in

10. असुरक्षित यौन क्रिया के कारण हो सकने वाले जीवाणु जनित और वाइरस संक्रमित रोग क्रमश: हैं :

(a) मस्सा तथा HIV-AIDS

(b) HIV-AIDS तथा मस्सा

(c) गोनोरिया तथा सिफलिस

(d) सिफलिस तथा मस्सा

11. हमारे शरीर का वह अंग जिसमें रससंवेदी ग्राहियाँ उपस्थित होती हैं, कौन-सा है ?

(a) आन्तरिक कर्ण

(b) त्वचा

(c) जिह्वा

(d) नाक का आन्तरिक आस्तर

12. निम्नलिखित दो कथनों पर विचार कीजिए :

(i) वह लक्षण जो स्वयं ही F_1 पीढ़ी में व्यक्त होता है ।

(ii) वह लक्षण जो एक पीढ़ी से दूसरी पीढ़ी में जाता रहता है ।

इन कथनों (i) और (ii) के लिए उपयुक्त पद क्रमश: हैं :

(a) अप्रभावी लक्षण, प्रभावी लक्षण

(b) प्रभावी लक्षण, अप्रभावी लक्षण

(c) प्रभावी लक्षण, आनुवंशिक लक्षण

(d) अप्रभावी लक्षण, आनुवंशिक लक्षण

Get More Learning Materials Here : CLICK HERE www.studentbro.in

10. The bacterial and the viral infections that may be caused due to unsafe sex respectively are :

(a) Warts and HIV-AIDS

(b) HIV-AIDS and Warts

(c) Gonorrhoea and Syphilis

(d) Syphilis and Warts

11. The part in which gustatory receptors are present in our body is :

(a) inner ear

(b) skin

(c) tongue

(d) inner lining of nose

12. Consider the following two statements :

(i) The trait that expresses itself in F_1 generation.

(ii) The trait that keeps on passing from one generation to another.

The appropriate terms for the statements (i) and (ii) respectively are :

(a) Recessive trait, Dominant trait

(b) Dominant trait, Recessive trait

(c) Dominant trait, Inherited trait

(d) Recessive trait, Inherited trait

Get More Learning Materials Here : CLICK HERE www.studentbro.in

13.

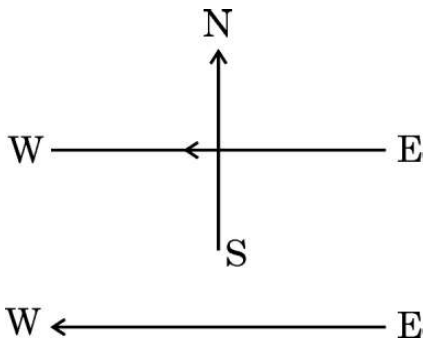

आरेख में दर्शाए अनुसार कागज़ के तल में किसी क्षैतिज तार से पूर्व से पश्चिम की ओर नियत धारा प्रवाहित हो रही है । किस बिन्दु पर चुम्बकीय क्षेत्र की दिशा उत्तर से दक्षिण की ओर होगी ?

(a) तार के ठीक ऊपर

(b) तार के ठीक नीचे

(c) कागज़ के तल में तार के उत्तर की ओर

(d) कागज़ के तल में तार के दक्षिण की ओर

14. (i) Q, I और t तथा (ii) Q, V और W के बीच संबंधों के लिए क्रमश: व्यंजक हैं (यहाँ पर प्रतीकों के सामान्य अर्थ हैं) :

(a) (i) $I = \frac{Q}{t}$ (ii) $W = \frac{V}{Q}$

(b) (i) $Q = I \times t$ (ii) $W = V \times Q$

(c) (i) $Q = \frac{I}{t}$ (ii) $V = \frac{W}{Q}$

(d) (i) $I = \frac{Q}{t}$ (ii) $Q = \frac{V}{W}$

Get More Learning Materials Here : CLICK HERE www.studentbro.in

13.

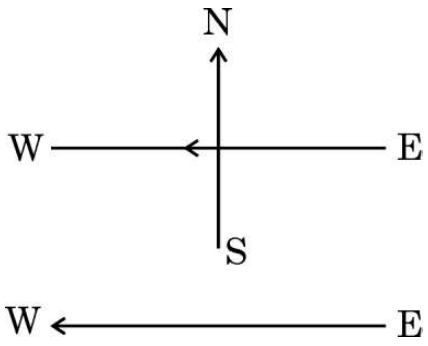

A constant current flows in a horizontal wire in the plane of the paper from east to west as shown in the figure. The direction of the magnetic field will be north to south at a point :

(a) directly above the wire.

(b) directly below the wire.

(c) located in the plane of the paper on the north side of the wire.

(d) located in the plane of the paper on the south side of the wire.

14. The expressions that relate (i) Q, I and t and (ii) Q, V and W respectively are (Here the symbols have their usual meanings) :

(a) (i) $I = \frac{Q}{t}$ (ii) $W = \frac{V}{Q}$

(b) (i) $Q = I \times t$ (ii) $W = V \times Q$

(c) (i) $Q = \frac{I}{t}$ (ii) $V = \frac{W}{Q}$

(d) (i) $I = \frac{Q}{t}$ (ii) $Q = \frac{V}{W}$

Get More Learning Materials Here : CLICK HERE www.studentbro.in

15. किसी लंबी सीधी परिनालिका में विद्युत धारा प्रवाहित कराकर इसके दोनों सिरों पर N और S ध्रुव उत्पन्न किए गए हैं । निम्नलिखित में से कौन-सा कथन ***ग़लत*** है ?

(a) परिनालिका के भीतर चुम्बकीय क्षेत्र रेखाएँ सरल रेखाओं के रूप में हैं जो यह इंगित करता है कि परिनालिका के भीतर सभी बिन्दुओं पर चुम्बकीय क्षेत्र एकसमान है ।

(b) परिनालिका के भीतर उत्पन्न प्रबल चुम्बकीय क्षेत्र परिनालिका के भीतर रखे नर्म लोहे को चुम्बकित कर सकता है ।

(c) धारावाही परिनालिका के चुम्बकीय क्षेत्र का पैटर्न छड़ चुम्बक के चुम्बकीय क्षेत्र के पैटर्न से भिन्न होता है ।

(d) परिनालिका से प्रवाहित धारा को उत्क्रमित करने पर N और S ध्रुवों की स्थितियाँ अदला-बदली हो जाती हैं ।

16. कोई विद्युत केतली 220 V पर प्रचालित किए जाने पर 1 kW विद्युत शक्ति उपभुक्त करती है । इसके लिए फ्यूज़ तार का निम्नतम अनुमतांक क्या होना चाहिए ?

(a) 1 A

(b) 2 A

(c) 4 A

(d) 5 A

प्रश्न संख्या 17 से 20 के लिए, दो कथन दिए गए हैं — जिनमें एक को अभिकथन (A) तथा दूसरे को कारण (R) द्वारा अंकित किया गया है । इन प्रश्नों के सही उत्तर नीचे दिए गए कोडों (a), (b), (c) और (d) में से चुनकर दीजिए ।

(a) अभिकथन (A) और कारण (R) दोनों सही हैं और कारण (R), अभिकथन (A) की सही व्याख्या करता है ।

(b) अभिकथन (A) और कारण (R) दोनों सही हैं, परन्तु कारण (R), अभिकथन (A) की सही व्याख्या ***नहीं*** करता है ।

(c) अभिकथन (A) सही है, परन्तु कारण (R) ग़लत है ।

(d) अभिकथन (A) ग़लत है, परन्तु कारण (R) सही है ।

Get More Learning Materials Here : CLICK HERE www.studentbro.in

15. For a current in a long straight solenoid, N and S poles are created at the two ends. Among the following statements, the ***incorrect*** statement is :

(a) The magnetic field lines inside the solenoid are in the form of straight lines, which indicates that the magnetic field is uniform at all points inside the solenoid.

(b) The strong magnetic field produced inside the solenoid can magnetize the soft iron placed inside it.

(c) The pattern of the magnetic field associated with a current carrying solenoid is different from the pattern of the magnetic field around a bar magnet.

(d) The N and S poles exchange positions when the direction of current through the solenoid is reversed.

16. An electric kettle consumes 1 kW of electric power when operated at 220 V. The minimum rating of the fuse wire to be used for it is

(a) 1 A

(b) 2 A

(c) 4 A

(d) 5 A

For questions number 17 to 20, two statements are given — one labelled as Assertion (A) and the other labelled as Reason (R). Select the correct answer to these questions from the codes (a), (b), (c) and (d) as given below :

(a) Both Assertion (A) and Reason (R) are true and Reason (R) is the correct explanation of the Assertion (A).

(b) Both Assertion (A) and Reason (R) are true, but Reason (R) is ***not*** the correct explanation of the Assertion (A).

(c) Assertion (A) is true, but Reason (R) is false.

(d) Assertion (A) is false, but Reason (R) is true.

Get More Learning Materials Here : CLICK HERE www.studentbro.in

17. *अभिकथन (A) :* मानव व्यष्टियाँ लक्षणों में अत्यधिक विभिन्नताएँ दर्शाती हैं ।

कारण (R) : किसी स्पीशीज़ में सभी विभिन्नताओं के लिए जिस पर्यावरण में वह रहती हैं उसी में उनकी उत्तरजीविता के समान अवसर होते हैं ।

18. *अभिकथन (A) :* निम्नलिखित रासायनिक अभिक्रिया

$$ZnO + C \longrightarrow Zn + CO$$

में ZnO का अपचयन होता है ।

कारण (R) : कार्बन अपचायक है जो ZnO को Zn में अपचयित कर देता है ।

19. *अभिकथन (A) :* किसी धारावाही सीधे तार के चारों ओर की चुम्बकीय क्षेत्र रेखाएँ एक-दूसरे का प्रतिच्छेदन नहीं करती हैं ।

कारण (R) : तार में प्रवाहित धारा के परिमाण में वृद्धि करने पर किसी बिन्दु पर उत्पन्न चुम्बकीय क्षेत्र के परिमाण में वृद्धि हो जाती है ।

20. *अभिकथन (A) :* अलिन्द की भित्तियाँ निलय की भित्तियों की अपेक्षा मोटी होती हैं ।

कारण (R) : निलय को रुधिर को पम्प करके उच्च दाब पर विभिन्न अंगों में पहुँचाना होता है ।

खण्ड ख

21. (क) मानवों में मस्तिष्क और मेरुरज्जू किस प्रकार सुरक्षित रहते हैं ?

(ख) (i) मेडुला और (ii) अनुमस्तिष्क प्रत्येक का एक-एक कार्य लिखिए । *2*

22. (क) 'X' को 373 K पर गर्म करने पर वह जल अणुओं को खोकर 'Y' में परिवर्तित हो जाता है । 'Y' ऐसा पदार्थ है जिसका उपयोग डॉक्टर टूटी हड्डियों को सही जगह पर स्थिर रखने के लिए करते हैं ।

(i) 'X' और 'Y' को पहचानिए ।

(ii) 'X' को 'Y' से किस प्रकार पुन: प्राप्त किया जा सकता है ? *2*

अथवा

Get More Learning Materials Here : CLICK HERE www.studentbro.in

17. *Assertion (A) :* Human populations show a great deal of variations in traits.

Reason (R) : All variations in a species have equal chances of surviving in the environment in which they live.

18. *Assertion (A) :* In the following reaction

$$ZnO + C \longrightarrow Zn + CO$$

ZnO undergoes reduction.

Reason (R) : Carbon is a reducing agent that reduces ZnO to Zn.

19. *Assertion (A):* The magnetic field lines around a current carrying straight wire do not intersect each other.

Reason (R): The magnitude of the magnetic field produced at a given point increases as the current through the wire increases.

20. *Assertion (A) :* The walls of atria are thicker than those of the ventricles.

Reason (R): Ventricles have to pump blood into various organs at high pressure.

SECTION B

21. (a) How is the brain and spinal cord protected in human beings ?

(b) State one main function each of (i) Medulla and (ii) Cerebellum. *2*

22. (a) On heating 'X' at 373 K, it loses water molecules and becomes 'Y'. 'Y' is a substance which doctors use for supporting fractured bones in the right position.

(i) Identify 'X' and 'Y'.

(ii) How can 'X' be reobtained from 'Y' ? *2*

OR

Get More Learning Materials Here : CLICK HERE www.studentbro.in

(ख) दो विलयन M और N सार्वत्रिक सूचक के साथ क्रमश: लाल और नीला रंग देते हैं ।

(i) इनमें से किस विलयन में हाइड्रोजन आयनों की सांद्रता अधिक है ? अपने उत्तर की पुष्टि कीजिए ।

(ii) यदि दोनों विलयनों M और N को मिला दिया जाए और परिणामी मिश्रण का सार्वत्रिक सूचक द्वारा परीक्षण किया जाए, तो वह हरा हो जाता है । बनने वाले लवण की प्रकृति क्या है ? अपने उत्तर की पुष्टि कीजिए । *2*

23. क्या होगा यदि :

(क) किसी पादप में ज़ाइलम ऊतक को हटा दिया जाए ?

(ख) हम क्षतिग्रस्त हो जाएँ और रुधिर स्राव आरम्भ हो जाए ? *2*

24. (क) प्रकाश-संश्लेषण की प्रक्रिया के समय होने वाली घटनाओं की उचित क्रम में सूची बनाइए । *2*

अथवा

(ख) किसी पादप की पत्तियों द्वारा उत्सर्जन के लिए अपनाई जाने वाली दो विधियों की संक्षेप में व्याख्या कीजिए । *2*

25. जैवनिम्नीकरणीय और अजैवनिम्नीकरणीय पदार्थों के बीच क्या अन्तर है ? घरेलू जैवनिम्नीकरणीय अपशिष्टों के सुरक्षित निपटारे की दो विधियों की सूची बनाइए । *2*

26.

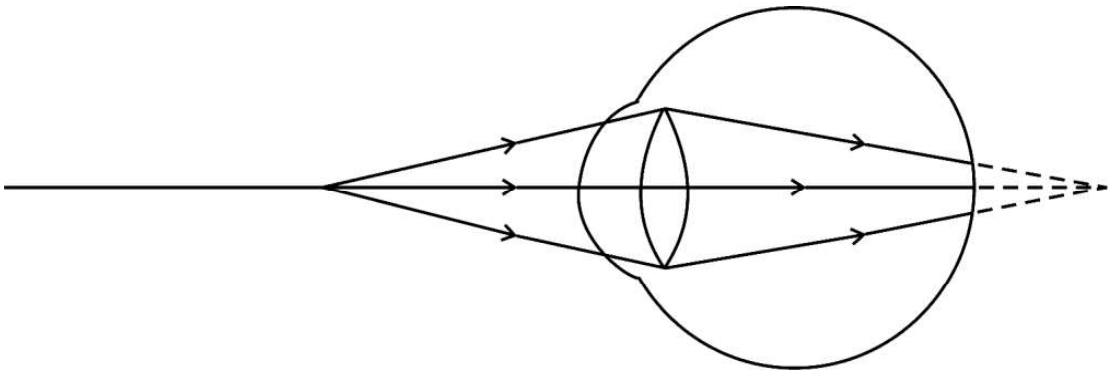

किसी नेत्र में प्रतिबिम्ब बनना दर्शाने वाले निम्नलिखित आरेख का प्रेक्षण कीजिए :

(क) इस आरेख में दर्शाए गए दृष्टि दोष को पहचानिए ।

(ख) इस दोष के दो कारणों की सूची बनाइए तथा दोष के संशोधन के लिए उपयुक्त लेंस सुझाइए । *2*

खण्ड ग

27. (क) (i) सल्फ्यूरिक अम्ल और (ii) सोडियम हाइड्रॉक्साइड के तनु विलयनों में ज़िंक के किसी टुकड़े को डुबोने पर होने वाली अभिक्रियाओं को दर्शाने के लिए रासायनिक समीकरण लिखिए ।

Get More Learning Materials Here : CLICK HERE www.studentbro.in

(b) Two solutions M and N give Red and Blue colour respectively with a universal indicator.

(i) In which solution will the hydrogen ion concentration be more ? Justify your answer.

(ii) If both M and N solutions are mixed and the resultant mixture is tested with a universal indicator, it turns green. What is the nature of the salt formed ? Justify your answer. *2*

23. What will happen if :

(a) Xylem tissue in a plant is removed ?

(b) We are injured and start bleeding ? *2*

24. (a) List the events in proper sequence that take place during the process of photosynthesis. *2*

OR

(b) Explain in brief two ways by which leaves of a plant help in excretion. *2*

25. What is the difference between biodegradable and non-biodegradable substances ? List two methods of safe disposal of biodegradable domestic waste. *2*

26.

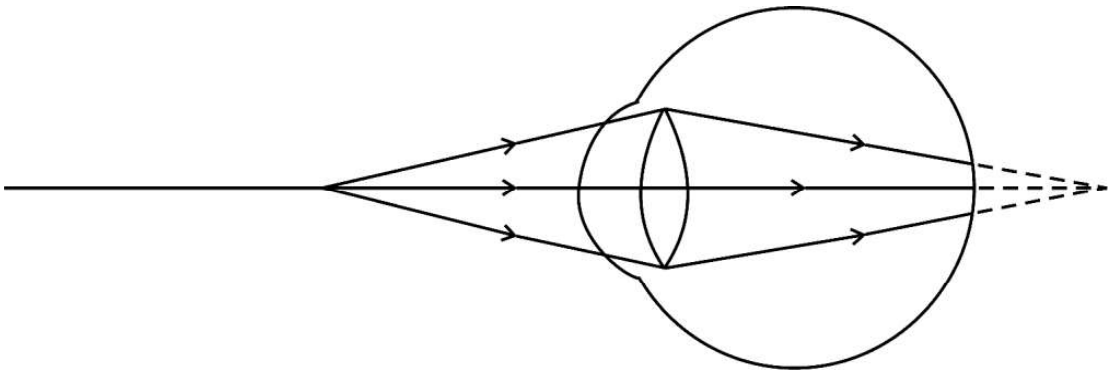

Observe the following diagram showing an image formation in an eye :

(a) Identify the defect of vision shown in the figure.

(b) List its two causes and suggest a suitable corrective lens to overcome this defect. *2*

SECTION C

27. (a) Write a balanced equation to show the reaction that occurs when a piece of aluminium is dipped in a dilute solution of (i) sulphuric acid and (ii) sodium hydroxide.

Get More Learning Materials Here : CLICK HERE www.studentbro.in

(ख) जब कॉपर ऑक्साइड की हाइड्रोक्लोरिक अम्ल से अभिक्रिया होती है, तो बनने वाले विलयन के रंग का उल्लेख कीजिए । इस प्रेक्षण का कारण दीजिए । *3*

28. (क) द्विविस्थापन अभिक्रिया की परिभाषा दीजिए ।

(ख) किसी ऐसी द्विविस्थापन अभिक्रिया का रासायनिक समीकरण लिखिए जो (i) उदासीनीकरण अभिक्रिया और (ii) अवक्षेपण अभिक्रिया भी हो । अपने उत्तर की पुष्टि दीजिए । *3*

29. (क) किसी छात्र ने 12 cm फोकस दूरी के किसी अवतल दर्पण का उपयोग करके 3 cm ऊँचाई के किसी बिम्ब के प्रतिबिम्ब को श्वेत पर्दे पर फोकसित किया है । यदि बिम्ब की दर्पण से दूरी 18 cm है, तो निम्नलिखित के मान ज्ञात कीजिए :

(i) दर्पण से प्रतिबिम्ब की दूरी

(ii) प्रतिबिम्ब की ऊँचाई *3*

अथवा

(ख) लेंस की क्षमता की परिभाषा लिखिए । किसी लेंस की फोकस दूरी – 10 cm है । इस लेंस की प्रकृति लिखिए और इसकी क्षमता ज्ञात कीजिए । यदि किसी बिम्ब को इस लेंस के प्रकाशिक केन्द्र से 20 cm की दूरी पर रखा जाए, तो नयी कार्तीय चिह्न परिपाटी के अनुसार इस प्रकरण में आवर्धन का चिह्न क्या होगा ? *3*

30. (क) किसी क्रियाकलाप की सहायता से जिस भोजन को हम खाते हैं उस पर लालारस (लार) की क्रिया की व्याख्या कीजिए ।

(ख) पाचन की प्रक्रिया में पित्त रस महत्त्वपूर्ण क्यों है ? *3*

31. (क) (i) कोई सीधा बेलनाकार चालक किसी नाल चुम्बक के चुम्बकीय क्षेत्र में अपने अक्ष को क्षेत्र के लम्बवत् रखते हुए निलंबित है । जब इस चालक से कोई धारा प्रवाहित होती है तो यह बायीं ओर विस्थापित हो जाता है । इस चालक के विस्थापन पर क्या प्रभाव होगा यदि

(1) चालक से प्रवाहित धारा में वृद्धि कर दी जाए ?

(2) नाल चुम्बक के स्थान पर कोई अन्य इससे प्रबल नाल चुम्बक रख दिया जाए ?

(3) चालक से प्रवाहित धारा की दिशा उत्क्रमित कर दी जाए ?

(ii) किसी चुम्बकीय क्षेत्र में रखे किसी धारावाही चालक पर लगने वाले बल की दिशा को निर्धारित करने वाले नियम का नाम लिखिए और इस नियम का उल्लेख कीजिए । *3*

अथवा

Get More Learning Materials Here : CLICK HERE www.studentbro.in

(b) Write the colour of the solution formed when copper oxide is treated with hydrochloric acid. Give reason for this observation. *3*

28. (a) Define a double displacement reaction.

(b) Write the chemical equation of a double displacement reaction which is also a (i) Neutralization reaction and (ii) Precipitation reaction. Give justification for your answer. *3*

29. (a) A student has focussed the image of an object of height 3 cm on a white screen using a concave mirror of focal length 12 cm. If the distance of the object from the mirror is 18 cm, find the values of the following :

(i) Distance of the image from the mirror

(ii) Height of the image *3*

OR

(b) Define power of a lens. The focal length of a lens is – 10 cm. Write the nature of the lens and find its power. If an object is placed at a distance of 20 cm from the optical centre of this lens, according to the New Cartesian Sign Convention, what will be the sign of magnification in this case ? *3*

30. (a) With the help of an activity, explain the action of saliva on the food we eat.

(b) Why is bile juice important in the process of digestion ? *3*

31. (a) (i) A straight cylindrical conductor is suspended with its axis perpendicular to the magnetic field of a horse-shoe magnet. The conductor gets displaced towards left when a current is passed through it. What will happen to the displacement of the conductor if the

(1) current through it is increased ?

(2) horse-shoe magnet is replaced by another stronger horse-shoe magnet ?

(3) direction of current through it is reversed ?

(ii) Name and state the rule for determining the direction of force on a current carrying conductor in a magnetic field. *3*

OR

Get More Learning Materials Here : CLICK HERE www.studentbro.in

(ख) किसी क्षैतिज कार्डबोर्ड से ऊर्ध्वाधरतः गुज़रते किसी धारावाही सीधे चालक द्वारा उत्पन्न चुम्बकीय क्षेत्र का पैटर्न खींचिए । इसमें प्रवाहित धारा की दिशा और चुम्बकीय क्षेत्र रेखाओं की दिशा अंकित कीजिए । किसी धारावाही चालक से संबद्ध चुम्बकीय क्षेत्र की दिशा को निर्धारित करने के लिए उपयोग किए जाने वाले नियम का नाम और उस नियम का उल्लेख कीजिए । *3*

32. वायुमंडल के उच्चतर स्तरों पर ओज़ोन किस प्रकार बनती है ? "ओज़ोन स्तर की क्षति चिन्ता का कारण है ।" इस कथन की पुष्टि कीजिए । *3*

33. (i) श्वेत प्रकाश पुंज के विक्षेपण और (ii) इंद्रधनुष के बनने को दर्शाने के लिए एक नामांकित आरेख बनाइए । *3*

खण्ड घ

34. (क) (i) मानव नर में वृषण कहाँ अवस्थित होते हैं और क्यों ? वृषणों के दो कार्यों का उल्लेख कीजिए ।

(ii) मानव मादा में दो अण्डाशयों में से कोई एक हर माह एक अण्ड का विमोचन करता है । उल्लेख कीजिए कि क्या परिवर्तन होते हैं जब अण्ड का

(1) निषेचन हो जाता है, तथा

(2) निषेचन नहीं होता है ।

(iii) नर और मादाओं में गर्भधारण को रोकने के लिए शल्य विधि में क्या किया जाता है ? *5*

अथवा

(ख) (i) क्या होता है जब :

(1) ब्रायोफिलम की पत्तियाँ मृदा पर गिरती हैं ?

(2) प्लेनेरिया कई भागों में कट जाता है ?

(3) राइज़ोपस की बीजाणुधानी परिपक्व होने पर बीजांड मुक्त करती हैं ?

उपर्युक्त तीनों प्रकरणों में प्रत्येक की जनन विधि का उल्लेख कीजिए ।

(ii) निषेचन के पश्चात् पुष्प में होने वाले परिवर्तनों का उल्लेख कीजिए । *5*

Get More Learning Materials Here : CLICK HERE www.studentbro.in

(b) Draw the pattern of the magnetic field produced around a vertical current carrying straight conductor passing through a horizontal cardboard. Mark the direction of current and the magnetic field lines. Name and state the rule which is used to determine the direction of magnetic field associated with a current carrying conductor. *3*

32. How is ozone formed in the higher levels of the atmosphere ? "Damage to the ozone layer is a cause of concern." Justify this statement. *3*

33. Draw a labelled diagram to show (i) dispersion of a beam of white light, and (ii) formation of a rainbow. *3*

SECTION D

34. (a) (i) Where are testes located in the human males and why ? State two function of the testes.

(ii) In the human female, one of the ovaries releases an egg every month. State the changes that take place if

(1) the egg is fertilized, and

(2) the egg is not fertilized.

(iii) What is done during the surgical method in males and females to prevent pregnancy ? *5*

OR

(b) (i) What happens when :

(1) Leaves of Bryophyllum fall on the soil ?

(2) Planaria is cut into many pieces ?

(3) Sporangia of Rhizopus on maturation liberate spores ?

Mention the modes of reproduction in each of the above three cases.

(ii) Write the changes that occur in a flower once the fertilisation has taken place. *5*

Get More Learning Materials Here : CLICK HERE www.studentbro.in

35. (क) विद्युत शक्ति की परिभाषा लिखिए और इसके SI मात्रक का उल्लेख कीजिए । विद्युत ऊर्जा के व्यावसायिक मात्रक को 'यूनिट' कहते हैं । इस 'यूनिट' और जूल के बीच संबंध लिखिए ।

(ख) किसी घर में 50 W शक्ति के दो बल्बों का प्रतिदिन 6 घण्टे उपयोग होता है तथा 1 kW शक्ति के एक विद्युत गीज़र का प्रतिदिन 1 घण्टे के लिए उपयोग होता है । कुल उपभुक्त ऊर्जा परिकलित कीजिए तथा 30 दिन के महीने में ₹ 8·00 प्रति kWh की दर से उपभुक्त कुल ऊर्जा का मूल्य परिकलित कीजिए । *5*

36. (क) व्याख्या कीजिए कि कार्बन मुख्य रूप से सहसंयोजी आबन्धों द्वारा ही यौगिक क्यों बनाता है । कार्बन के यौगिकों की अत्यधिक संख्या होने के दो कारणों की संक्षेप में व्याख्या कीजिए । कार्बन अधिकांश अन्य तत्त्वों के साथ प्रबल आबन्ध क्यों बनाता है ? *5*

अथवा

(ख) (i) हाइड्रोकार्बनों की उस शृंखला का नाम और सामान्य सूत्र लिखिए जिसमें हाइड्रोजन के साथ कोई संकलन अभिक्रिया होती है । इस अभिक्रिया के होने की आवश्यक शर्त का उल्लेख करते हुए अभिक्रिया का रासायनिक समीकरण लिखिए और अभिकारक और उत्पाद का नाम भी दीजिए । संयोजक अभिक्रिया प्रतिस्थापन अभिक्रिया से किस प्रकार भिन्न होती है ?

(ii) बेन्ज़ीन की संरचना लिखिए । *5*

खण्ड ङ

निम्नलिखित प्रश्न स्रोत-आधारित/केस-आधारित प्रश्न हैं । केस को सावधानीपूर्वक पढ़िए और दिए गए प्रश्नों के उत्तर दीजिए ।

37. कुछ परिवार चाहे गाँवों के हों अथवा शहरों के हों, में मादा शिशुओं को जन्म देने वाली महिलाएँ उत्पीड़ित की जाती हैं । ऐसे परिवारों के व्यक्ति लड़का अथवा लड़की के जन्म लेने के वैज्ञानिक कारणों को नहीं समझते हैं । वास्तव में जन्म लेने वाले शिशु के लिंग (लड़का अथवा लड़की) के लिए माता उत्तरदायी नहीं होती है । यह आनुवंशिकतः सिद्ध हो गया है कि नवजात शिशु का लिंग निर्धारण इस तथ्य पर निर्भर करता है कि उसे अपने पिता से क्या वंशानुगत हुआ है ।

Get More Learning Materials Here : CLICK HERE www.studentbro.in

35. (a) Define electric power and state its SI unit. The commercial unit of electrical energy is known as 'unit'. Write the relation between this 'unit' and joule.

(b) In a house, 2 bulbs of 50 W each are used for 6 hours daily and an electric geyser of 1 kW is used for 1 hour daily. Calculate the total energy consumed in a month of 30 days and its cost at the rate of ₹ 8·00 per kWh. *5*

36. (a) Explain why carbon forms compounds mainly by covalent bonds. Explain in brief two main reasons for carbon forming a large number of compounds. Why does carbon form strong bonds with most other elements ? *5*

OR

(b) (i) Write the name and general formula of a chain of hydrocarbons in which an addition reaction with hydrogen can take place. Stating the essential condition required for an addition reaction to occur, write the chemical equation giving the name of the reactant and product of such a reaction. How is an addition reaction different from a substitution reaction ?

(ii) Write the structure of benzene. *5*

SECTION E

The following questions are source-based/case-based questions. Read the case carefully and answer the questions that follow.

37. In some families, either rural or urban, females are tortured for giving birth to a female child. They do not seem to understand the scientific reason behind the birth of a boy or a girl. In fact the mother is not responsible for the sex of the child and it has been genetically proved that the sex of a newborn is determined by what the child inherits from the father.

Get More Learning Materials Here : CLICK HERE www.studentbro.in

(क) मानवों में किसी नवजात के लिंग निर्धारण के आधार का उल्लेख कीजिए । *1*

(ख) नरों के लिंग गुणसूत्र के जोड़े को परिपूर्ण जोड़ा क्यों नहीं कहते हैं ? *1*

(ग) संतति में गुणसूत्रों की संख्या किस प्रकार जनकों में गुणसूत्रों की मूल संख्या के समान (निश्चित) बनी रहती है ? *2*

अथवा

(ग) दो जीवों का उदाहरण देकर व्याख्या कीजिए कि कुछ जीवों में लिंग निर्धारण आनुवंशिक नहीं होता है । *2*

38. बहुत से प्रकाशिक यंत्रों में कई लेंस होते हैं । इन्हें किसी बिम्ब के प्रतिबिम्ब के आवर्धन और उसकी तीक्ष्णता में वृद्धि के लिए संयोजित किया जाता है । सम्पर्क में रखे लेंसों की नेट क्षमता (P) व्यष्टिगत लेंसों की क्षमताओं $P_1, P_2, P_3 \ldots$ का बीजगणितीय योग होता है

$$P = P_1 + P_2 + P_3 \ldots$$

इसे लेंसों की क्षमताओं की सरल योज्यता कहा जाता है और इस गुण का विस्तृत उपयोग कैमरों, दूरदर्शकों और सूक्ष्मदर्शियों के लेंसों के निकायों की अभिकल्पना में किया जाता है । लेंसों के निकायों में उत्तल लेंस और अवतल लेंस के संयोजन भी हो सकते हैं ।

(क) +4 D क्षमता के उत्तल लेंस और – 2 D क्षमता के अवतल लेंस के संयोजन की क्या प्रकृति (अभिसरित/अपसरित) होती है ? *1*

(ख) उस लेंस की फोकस दूरी परिकलित कीजिए जिसकी क्षमता – 2·5 D है । *1*

(ग) किसी उत्तल लेंस, जिसकी क्षमता + 0·1 D है के प्रकाशिक केन्द्र से 20 cm की दूरी पर स्थित किसी बिम्ब के प्रतिबिम्ब की प्रकृति और स्थिति को दर्शाने के लिए किरण आरेख खींचिए । *2*

अथवा

(ग) किसी उत्तल लेंस द्वारा बना आभासी प्रतिबिम्ब किसी अवतल लेंस द्वारा बने आभासी प्रतिबिम्ब से किस प्रकार भिन्न होता है ? किन शर्तों के अन्तर्गत कोई उत्तल लेंस और कोई अवतल लेंस आभासी प्रतिबिम्ब बनाता है ? *2*

Get More Learning Materials Here : CLICK HERE www.studentbro.in

(a) State the basis on which the sex of a newborn baby is determined in humans. *1*

(b) Why is the pair of sex chromosomes called a mismatched pair in males ? *1*

(c) How is the original number of chromosomes present in the parents restored in the progeny ? *2*

OR

(c) Explain by giving two examples of the organisms in which the sex is not genetically determined. *2*

38. Many optical instruments consist of a number of lenses. They are combined to increase the magnification and sharpness of the image. The net power (P) of the lenses placed in contact is given by the algebraic sum of the powers of the individual lenses P_1, P_2, P_3 ... as

$$P = P_1 + P_2 + P_3 \ldots$$

This is also termed as the simple additive property of the power of lens, widely used to design lens systems of cameras, microscopes and telescopes. These lens systems can have a combination of convex lenses and also concave lenses.

(a) What is the nature (convergent / divergent) of the combination of a convex lens of power + 4 D and a concave lens of power – 2 D ? *1*

(b) Calculate the focal length of a lens of power – 2·5 D. *1*

(c) Draw a ray diagram to show the nature and position of an image formed by a convex lens of power + 0·1 D, when an object is placed at a distance of 20 cm from its optical centre. *2*

OR

(c) How is a virtual image formed by a convex lens different from that formed by a concave lens ? Under what conditions do a convex and a concave lens form virtual images ? *2*

Get More Learning Materials Here : CLICK HERE www.studentbro.in

39. विभिन्न कार्यों के लिए धातुओं की आवश्यकता होती है । धातुओं का निष्कर्षण उनके अयस्कों से किया जाता है । खानों से खोदकर निकाले गए अयस्कों में प्राय: बहुत सी अशुद्धियाँ मिली होती हैं । अयस्कों से धातुओं के निष्कर्षण से पूर्व अयस्कों को सांद्रित करते समय इन अशुद्धियों को दूर किया जाता है । शुद्ध धातुओं के निष्कर्षण में निम्नलिखित चरण सम्मिलित होते हैं :

(1) अयस्क का सांद्रण

(2) सांद्रित अयस्क से धातुओं का निष्कर्षण

(3) धातु का परिष्करण

(क) मरकरी के एक अयस्क का नाम लिखिए और उल्लेख कीजिए कि यह किस रूप में पाया जाता है । *1*

(ख) जब ज़िंक कार्बोनेट को वायु की सीमित मात्रा में अत्यधिक गर्म किया जाता है तब उसका क्या होता है ? *1*

(ग) धातु A की Fe_2O_3 के साथ अभिक्रिया अत्यधिक ऊष्माक्षेपी है और इसका उपयोग रेल की पटरियों को जोड़ने में किया जाता है ।

(I) धातु A को पहचानिए और होने वाली अभिक्रिया का नाम लिखिए ।

(II) धातु A की Fe_2O_3 से अभिक्रिया का रासायनिक समीकरण लिखिए । *2*

अथवा

(ग) हम सोडियम ऑक्साइड से सोडियम प्राप्त करने के लिए कार्बन का उपयोग नहीं कर सकते हैं । क्यों ? सोडियम क्लोराइड के विद्युत-अपघटनी अपचयन में कैथोड और ऐनोड पर होने वाली अभिक्रियाओं का उल्लेख कीजिए । *2*

Get More Learning Materials Here : CLICK HERE www.studentbro.in

39. Metals are required for a variety of purposes. For this we need their extraction from their ores. Ores mined from the earth are usually contaminated with many impurities which must be removed prior to the extraction of metals. The extraction of pure metal involves the following steps :

(1) Concentration of ore

(2) Extraction of the metal from the concentrated ore

(3) Refining of the metal

(a) Name an ore of Mercury and state the form in which Mercury is present in it. *1*

(b) What happens to zinc carbonate when it is heated strongly in a limited supply of air ? *1*

(c) The reaction of a metal A with Fe_2O_3 is highly exothermic and is used to join railway tracks.

(I) Identify the metal A and name the reaction taking place.

(II) Write the chemical equation for the reaction of metal A with Fe_2O_3. *2*

OR

(c) We cannot use carbon to obtain sodium from sodium oxide. Why ? State the reactions taking place at cathode and anode during electrolytic reduction of sodium chloride. *2*

Get More Learning Materials Here : CLICK HERE www.studentbro.in

Strictly Confidential: (For Internal and Restricted use only)
Secondary School Examination, **2023**
Marking Scheme – Science (SUBJECT CODE -086)
(PAPER CODE –31/5/3)

General Instructions: -

1. You are aware that evaluation is the most important process in the actual and correct assessment of the candidates. A small mistake in evaluation may lead to serious problems which may affect the future of the candidates, education system and teaching profession. To avoid mistakes, it is requested that before starting evaluation, you must read and understand the spot evaluation guidelines carefully.

2. **"Evaluation policy is a confidential policy as it is related to the confidentiality of the examinations conducted, Evaluation done and several other aspects. Its' leakage to public in any manner could lead to derailment of the examination system and affect the life and future of millions of candidates. Sharing this policy/document to anyone, publishing in any magazine and printing in News Paper/Website etc may invite action under various rules of the Board and IPC."**

3. Evaluation is to be done as per instructions provided in the Marking Scheme. It should not be done according to one's own interpretation or any other consideration. Marking Scheme should be strictly adhered to and religiously followed. **However, while evaluating, answers which are based on latest information or knowledge and/or are innovative, they may be assessed for their correctness otherwise and due marks be awarded to them. In class-X, while evaluating two competency-based questions, please try to understand given answer and even if reply is not from marking scheme but correct competency is enumerated by the candidate, due marks should be awarded.**

4. The Marking scheme carries only suggested value points for the answers. These are in the nature of Guidelines only and do not constitute the complete answer. The students can have their own expression and if the expression is correct, the due marks should be awarded accordingly.

5. The Head-Examiner must go through the first five answer books evaluated by each evaluator on the first day, to ensure that evaluation has been carried out as per the instructions given in the Marking Scheme. If there is any variation, the same should be zero after delibration and discussion. The remaining answer books meant for evaluation shall be given only after ensuring that there is no significant variation in the marking of individual evaluators.

6. Evaluators will mark(√) wherever answer is correct. For wrong answer CROSS 'X" be marked. Evaluators will not put right (✓) while evaluating which gives an impression that answer is correct and no marks are awarded. **This is most common mistake which evaluators are committing.**

7. If a question has parts, please award marks on the right-hand side for each part. Marks awarded for different parts of the question should then be totaled up and written in the left-hand margin and encircled. This may be followed strictly.

8. If a question does not have any parts, marks must be awarded in the left-hand margin and encircled. This may also be followed strictly.

9. If a student has attempted an extra question, answer of the question deserving more marks should be retained and the other answer scored out with a note **"Extra Question"**.

Get More Learning Materials Here : CLICK HERE www.studentbro.in

10. No marks to be deducted for the cumulative effect of an error. It should be penalized only once.

11. A full scale of marks **80** (example 0 to 80/70/60/50/40/30 marks as given in Question Paper) has to be used. Please do not hesitate to award full marks if the answer deserves it.

12. Every examiner has to necessarily do evaluation work for full working hours i.e., 8 hours every day and evaluate 20 answer books per day in main subjects and 25 answer books per day in other subjects (Details are given in Spot Guidelines).This is in view of the reduced syllabus and number of questions in question paper.

13. Ensure that you do not make the following common types of errors committed by the Examiner in the past:-
    - Leaving answer or part thereof unassessed in an answer book.
    - Giving more marks for an answer than assigned to it.
    - Wrong totaling of marks awarded on a reply.
    - Wrong transfer of marks from the inside pages of the answer book to the title page.
    - Wrong question wise totaling on the title page.
    - Wrong totaling of marks of the two columns on the title page.
    - Wrong grand total.
    - Marks in words and figures not tallying / not same.
    - Wrong transfer of marks from the answer book to online award list.
    - Answers marked as correct, but marks not awarded. (Ensure that the right tick mark is correctly and clearly indicated. It should merely be a line. Same is with the X for incorrect answer.)
    - Half or a part of answer marked correct and the rest as wrong, but no marks awarded.

14. While evaluating the answer books if the answer is found to be totally incorrect, it should be marked as cross (X) and awarded zero (0)Marks.

15. Any unassessed portion, non-carrying over of marks to the title page, or totaling error detected by the candidate shall damage the prestige of all the personnel engaged in the evaluation work as also of the Board. Hence, in order to uphold the prestige of all concerned, it is again reiterated that the instructions be followed meticulously and judiciously.

16. The Examiners should acquaint themselves with the guidelines given in the "**Guidelines for spot Evaluation**" before starting the actual evaluation. Examiners should acquaint themselves with the guidelines given in the Guidelines for spot Evaluation before starting the actual evaluation.

17. Every Examiner shall also ensure that all the answers are evaluated, marks carried over to the title page, correctly totaled and written in figures and words.

18. The candidates are entitled to obtain photocopy of the Answer Book on request on payment of the prescribed processing fee. All Examiners/Additional Head Examiners/Head Examiners are once again reminded that they must ensure that evaluation is carried out strictly as per value points for each answer as given in the Marking Scheme.

Get More Learning Materials Here : CLICK HERE www.studentbro.in

MARKING SCHEME

Secondary School Examination, 2023

SCIENCE (Subject Code-086)

[Paper Code: 31/5/3]

Maximum Marks: 80

Q. No.	EXPECTED ANSWER / VALUE POINTS	Marks	Total Marks
	SECTION–A		
1	(c)	1	1
2	(a)	1	1
3	(d)	1	1
4	(a)	1	1
5	(c)	1	1
6	(a)	1	1
7	(c)	1	1
8	(b)	1	1
9	(b)	1	1
10	(d)	1	1
11	(c)	1	1
12	(c)	1	1
13	(b)	1	1
14	(b)	1	1
15	(c)	1	1
16	(d)	1	1
17	(c)	1	1
18	(a)	1	1
19	(b)	1	1
20	(d)	1	1
	SECTION-B		
21	(a) Brain is inside a bony box / skull / cranium The vertebral column or backbone protects the spinal cord. (b) (i) Medulla : Controls involuntary actions such as blood pressure / salivation /vomiting. (ii) Cerebellum : It is responsible for precision of voluntary actions / maintaining the posture and balance of the body. **(Any one function of each)**	½ ½ ½ ½	2
22	(a) (i) $X = CaSO_4 . 2H_2O$ /Gypsum / Calcium sulphate dihydrate $Y = CaSO_4 . \frac{1}{2} H_2O$/Plaster of Paris/Calcium sulphate hemi-hydrate	½ ½	

Get More Learning Materials Here : CLICK HERE www.studentbro.in

	(ii) $CaSO_4 . \frac{1}{2}H_2O + 1\frac{1}{2}H_2O \longrightarrow CaSO_4 . 2H_2O$ **OR** (b) (i) M, it is an acidic solution (ii) Neutral M is an acid and N is a base. / Neutralization reaction	1 ½ , ½ ½ ½	2
23	(a) Movement of water from root to other parts of the plant does not take place , so plants may die. (b) Platelets help in clotting at the site of bleeding / leakage of blood would lead to loss of pressure reducing the efficiency of pumping system.	1 1	2
24	(a) (i) Absorption of light energy by chlorophyll. (ii) Conversion of light energy to chemical energy and splitting of water molecules into hydrogen and oxygen. (iii) Reduction of carbon dioxide to carbohydrates. **OR** (b) (i) Excess water is excreted by transpiration. (ii) Oxygen as waste product of photosynthesis is excreted through stomata. (iii) Shedding of leaves. **(any two)**	½ 1 ½ 1,1	2
25	**Biodegradable**: • Substances that can be broken down by biological processes. **Non-biodegradable**: •Substances that cannot be broken down by biological processes . • Safe Disposal: (a) Composting (b) Putting in the green coloured bins. **(Or Any other)**	1 ½ ½	2
26	(a) Hypermetropia/Far sightedness (b) •Focal length is too long •Size of eyeball is small. •Convex lens/Converging lens	½ ½ ½ ½	2
	SECTION - C		
27	(a) (i) $2Al + 3H_2SO_4 \longrightarrow Al_2(SO_4)_3 + 3H_2\uparrow$ (ii) $2Al + 2NaOH \longrightarrow 2NaAlO_2 + H_2\uparrow$ **(credit marks even if reaction is not balanced)** (b) •Blue green • due to the formation of Copper chloride /Copper (II)chloride / Cupric chloride	1 1 ½ ½	3
28	(a) Reactions in which there is an exchange of ions between the	1	

Get More Learning Materials Here : CLICK HERE www.studentbro.in

	reactants. (b) (i) • $HCl + NaOH \longrightarrow NaCl + H_2O$ **(or any other reaction)** •Acid reacts with base forming salt and water. (ii) • $Na_2SO_4 + BaCl_2 \longrightarrow BaSO_4 + 2NaCl$ **(or any other reaction)** • Insoluble substance or precipitate($BaSO_4$) is formed.	½ ½ ½ ½	3
29	(a) $h_1 = 3$ cm f = -12 cm u = -18 cm (i) Image Distance $\frac{1}{f} = \frac{1}{v} + \frac{1}{u}$ $\frac{1}{-12} = \frac{1}{v} + \frac{1}{-18}$ $\frac{1}{-12} + \frac{1}{18} = \frac{1}{v}$ $\frac{1}{v} = \frac{-3+2}{36} = \frac{-1}{36}$ v = -36 cm (ii) Height of image $m = \frac{h_2}{h_1} = \frac{-v}{u}$ $\frac{h_2}{3} = \frac{-[-36]}{-18}$ $h_2 = \frac{-36}{18} \times 3$ h_2 = -6cm **OR** (b)Degree of convergence or divergence of light/ Reciprocal of focal length of lens in metre. • It is diverging/concave lens • $P = \frac{1}{f(m)} = \frac{100}{f(cm)}$ $P = \frac{100}{-10\ cm} = -10\ D$ • Sign of magnification = + or positive	½ ½ 1 ½ ½ 1 ½ ½ ½ ½	3
30	(a) • Take 1 ml 1% starch solution in two test tubes A and B. • Add 1 ml saliva in test tube A and leave both test tubes		

Get More Learning Materials Here : CLICK HERE www.studentbro.in

	undisturbed for 20 – 30 minutes. Now add a few drops of iodine to both the test tubes. • The colour of iodine does not change in the test tube A as starch is converted to sugar by enzymes present in saliva. • The colour of iodine changes to blue-black in test tube B because it contains only starch solution. **[Note: If quantity is not mentioned do not deduct marks]** **(or any other activity)** (b) (1) Bile changes the acidic medium of food to alkaline medium so that the pancreatic enzymes can act on it. (2) It also emulsifies fats. / Breaks down the large fat globules into smaller particles. **(any one)**	½ × 4 1	3
31	(a) (i) (1) Increased. (2) Increased. (3) The direction of displacement is reversed (ii) • Flemings left-hand rule • According to this rule, stretch the thumb, forefinger and middle finger of left hand such that they are mutually perpendicular. If the first finger points in the direction of magnetic field and the second finger in the direction of current, then the thumb will point in the direction of motion or the force acting on the conductor. **Alternate answer of the statement** 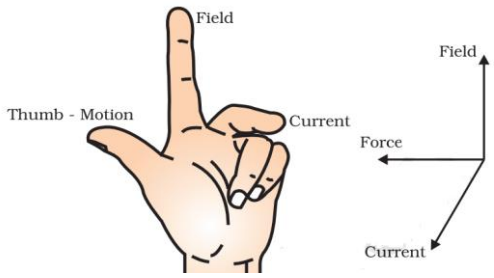 **All the physical quantities mentioned in the diagram should be perpendicular to each other.** **OR** (b) • 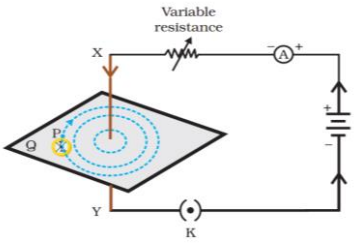 	½ ½ ½ ½ 1	

Get More Learning Materials Here : CLICK HERE www.studentbro.in

	• Pattern • Direction of current • Magnetic field direction **(Note: If the variable resistor and ammeter are not drawn, do not deduct marks.)** • Right hand thumb Rule • Imagine that we are holding a current carrying straight conductor in our right hand such that the thumb points towards the direction of current. Then our finger will wrap around the conductor in the direction of the field lines of the magnetic field. **Alternate answer of the statement:** 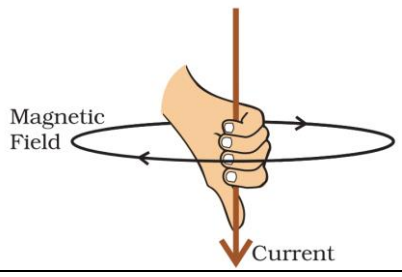 	½ ½ ½ ½ 1	3
32	• UV radiations act on the oxygen molecule (O_2) and then split oxygen molecule into free (nascent) oxygen. • These free oxygen atoms combine with oxygen molecule (O_2) to form ozone (O_3) **Alternate answer:** $O_2 \xrightarrow{UV} O + O$ $O + O_2 \longrightarrow O_3$ **Damage to ozone layer :** • UV radiations reach the Earth and cause harmful effects like skin cancer in human beings.	1 1 1	3
33	(i) 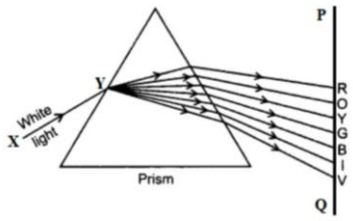 (ii) 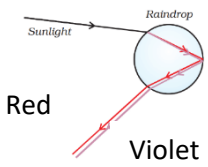 	1½ 1½	

Get More Learning Materials Here : CLICK HERE www.studentbro.in

	(1 mark for diagram, ½ mark for labelling)		3
	SECTION - D		
34	(a) (i) Outside the abdominal cavity in scrotum, sperm formation requires a lower temperature than the normal body temperature. Function: •Formation of sperms / male gamete •Production of testosterone / male sex hormone (ii) (1) The fertilized egg (zygote) starts dividing to form embryo and gets implanted in the lining of uterus. (2)The inner lining of uterus slowly breaks and comes out through the vagina as blood and mucous. (iii) Vas deferens is blocked / Vasectomy in males. Fallopian tube is blocked / Tubectomy in females. **OR** (b) (i) (1) Buds present on the leaf margins in notches begin to grow to give rise to a new plant – Vegetative propagation (2) Each part of Planaria grows into complete organism – Regeneration. (3) The spores begin to grow after reaching a suitable moist surface – Spore formation. (ii) • Zygote divides several times to form an embryo within the ovule. • Ovule develops a tough coat and is converted into seed. • Ovary grows rapidly and ripens to form a fruit. • Petals, sepals, stamens, style and stigma may shrivel and fall off.	½ , ½ ½ ½ 1 1 ½ ½ ½ , ½ ½ , ½ ½ , ½ ½ × 4	5
35	(a) • The rate at which electrical energy is dissipated / consumed in a circuit. • Watt or W • 1 unit (1 kWh) = $3{\cdot}6 \times 10^6$ joule (J) (b) E= P × T Electrical energy, E_1, consumed by 2 bulbs of 50 W each is $E_1 = 50 \times 2 \times 6 = 600$ Wh Electrical energy, E_2, consumed by electric geyser of 1 kW is $E_2 = 1000 \times 1 = 1000$ Wh Total energy consumed in the month of 30 days $[E_1 + E_2] \times 30 = [600 + 1000] \times 30$ Wh $= 1600 \times 30 = 48000$ Wh $= 48$ kWh Cost of using these electrical devices at the rate of ₹ 8·00 per kwh is	1 ½ ½ ½ ½ ½ ½	

Get More Learning Materials Here : CLICK HERE www.studentbro.in

	₹ 48 × 8 = ₹ 384	1	5
36	(a) Carbon has 4 electrons in its outermost shell, and needs to gain or lose 4 electrons to attain noble gas configuration. Losing or gaining 4 electrons is not possible due to energy considerations, hence it shares electrons to form covalent bonds. Two reasons : (i) Catenation : Unique ability of carbon to form bonds with other atoms of carbon, giving rise to long chains of different types of compounds. (ii) Tetravalency : Since carbon has a valiancy of 4, it is capable of bonding with four other atoms of carbon or atoms of elements like oxygen, hydrogen, nitrogen, sulphur, chlorine etc. The reason for the formation of strong bonds by carbon is its small size which enables the nucleus to hold on to the shared pair of electrons strongly. **OR** (b) (i) • Alkene , C_nH_{2n} / Alkyne , C_nH_{2n-2} •Presence of catalyst such as Ni or Palladium $\underset{\text{Ethene}}{CH_2=CH_2} + H_2 \xrightarrow{\text{Ni or Pd}} \underset{\text{Ethane}}{CH_3-CH_3}$ In addition reaction unsaturated hydrocarbon gets converted to saturated hydro carbon whereas in substitution reaction one atom or a group of atoms replace hydrogen in a saturated hydrocarbon. (ii) 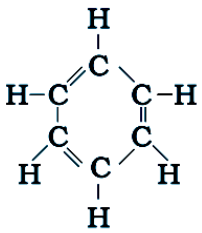	1 1 1 1 1 1 ½ , ½ ½ 1 ½ 1 1	5
	SECTION E		
37	(a) If X chromosome of male sperm fuses with X chromosome of female ova, girl child is born. If Y chromosome of male sperm fuses with X chromosome of female ova, boy child is born. **Alternate answer:**	½ ½	

Get More Learning Materials Here : CLICK HERE www.studentbro.in

	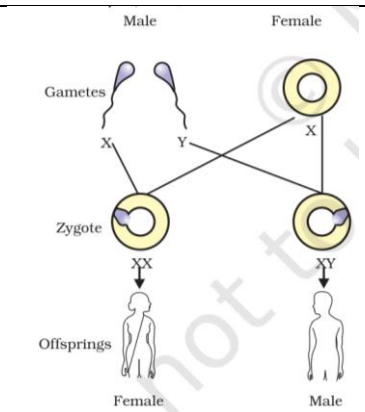 (b) Because one is a normal sized 'X' while the other is a short one 'Y'. (c) • During formation of germ cell/gametes the chromosome number is reduced to half. • When two germ cells from two individuals combine to form a new individual, they restore the original number of chromosomes. **OR** (iii) Example 1 : Reptiles – The temperature at which fertilized eggs are kept determines whether the animals developing in the eggs will be male or female. Example 2 : Snails – Individuals can change sex during their lifetime.	1 2 ½ + ½ ½ + ½	4
38	(a) Convergent (b) f (m) = $\frac{1}{P} = \frac{1}{-2.5} = -0.4$ m or – 40 cm (c) 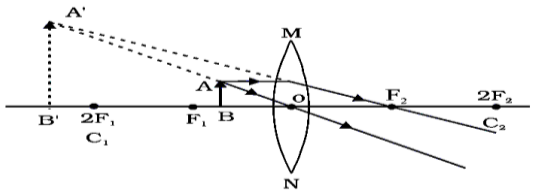 **OR** (c) • Convex lens – magnified Concave lens – diminished • Convex – object between O and F Concave – object anywhere between optical centre and infinity.	1 ½ , ½ 2 ½ ½ ½ ½	4
39	(a) Cinnabar ; HgS (Sulphide form) (b) To form Zinc oxide (Calcination) **Alternate answer:** $ZnCO_3\ (s) \xrightarrow{heat} ZnO + CO_2$ (c) (I) Aluminium, Thermit Reaction (II) $Fe_2O_3 + 2Al \longrightarrow 2Fe + Al_2O_3 + Heat$	½ , ½ 1 ½ , ½ 1	

Get More Learning Materials Here : CLICK HERE www.studentbro.in

	OR		
	(b) • Sodium has more affinity for oxygen than carbon / Sodium is highly reactive.	1	4
	• At cathode $Na^+ + e^- \longrightarrow Na$	½	
	•At anode $2Cl^- \longrightarrow Cl_2 + 2e^-$	½	

****

Get More Learning Materials Here : CLICK HERE www.studentbro.in